Symétrie du flocon de neige

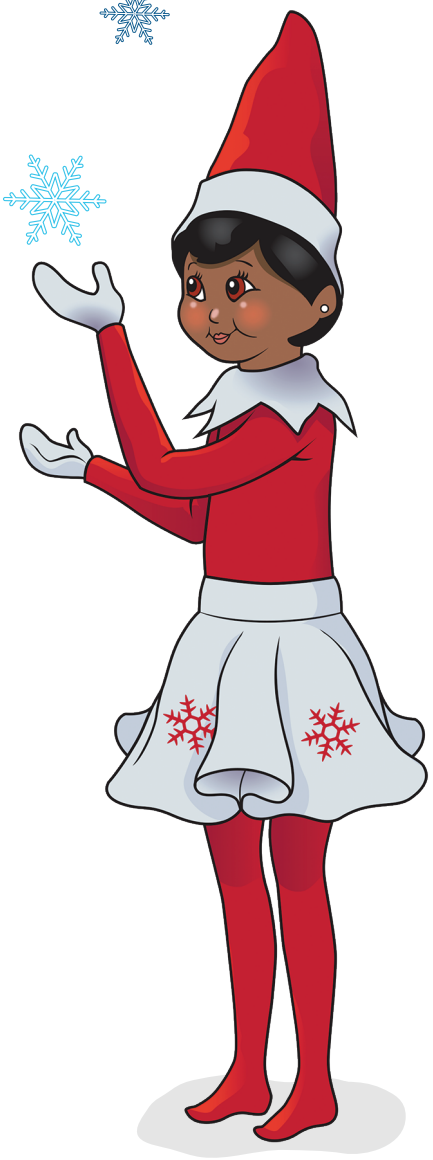

On parle de <u>symétrie</u> lorsque les deux moitiés d'un objet sont identiques. La moitié est une image miroir de l'autre.

Conseils pour les activités de symétrie du flocon de neige

- Utilisez une règle pour tracer les lignes d'ancrage du flocon de neige.
- Mesurez et assurez-vous que la longueur de chaque ligne corresponde aux autres.
- Vérifiez les carrés opposés ou correspondants de la grille pour vous assurer que chaque pièce est correctement placée.
- Ajoutez les plus grands éléments avant d'ajouter des détails plus petits.

®/TM/© 2023 CCA and B, LLC d/b/a The Lumistella Company

Symétrie du flocon de neige

Niveau 1A

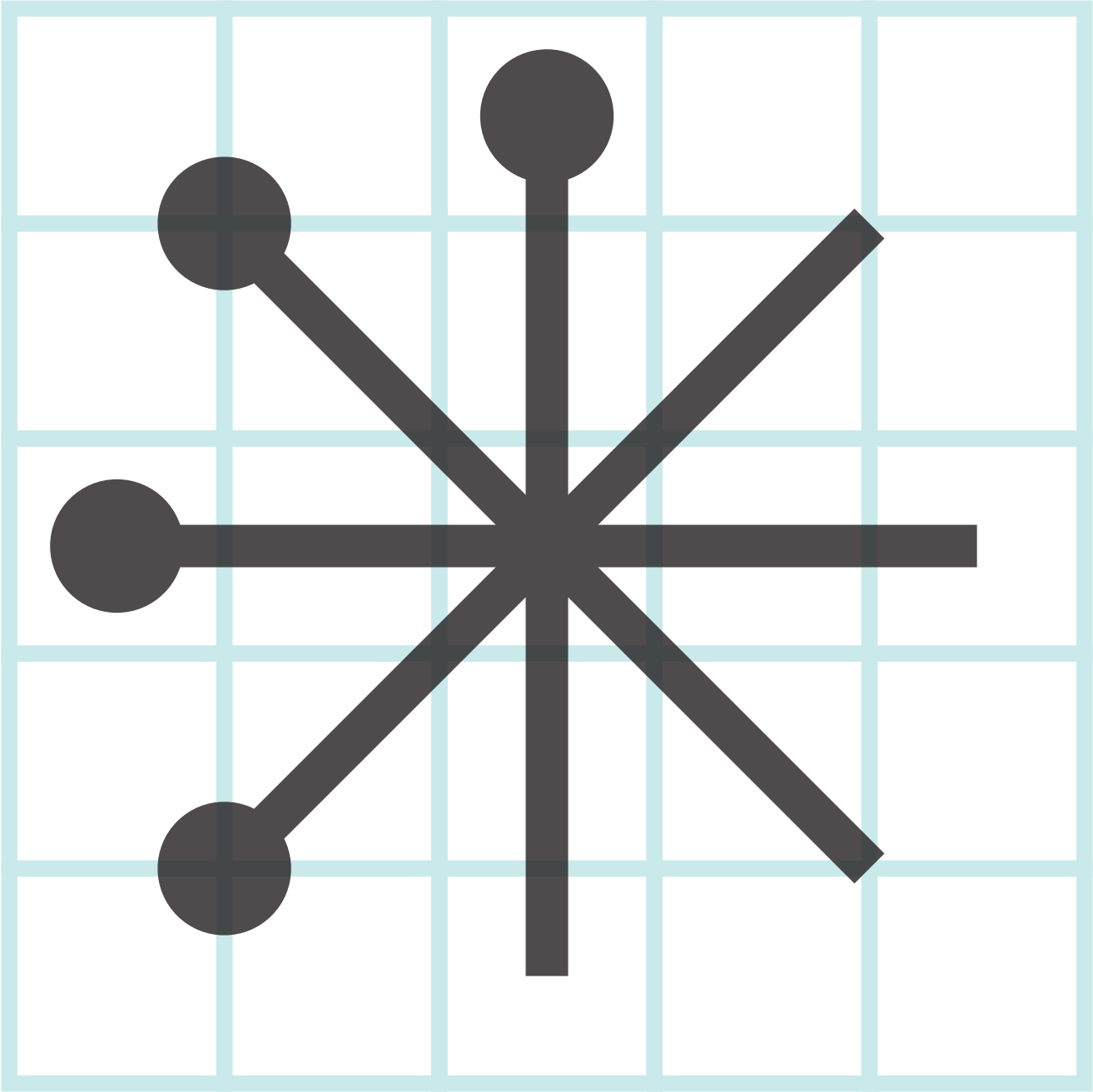

Dessinez les parties manquantes de sorte que les deux moitiés du flocon de neige soient les mêmes.

®/TM/© 2023 CCA and B, LLC d/b/a The Lumistella Company

Symétrie du flocon de neige

Niveau 1B

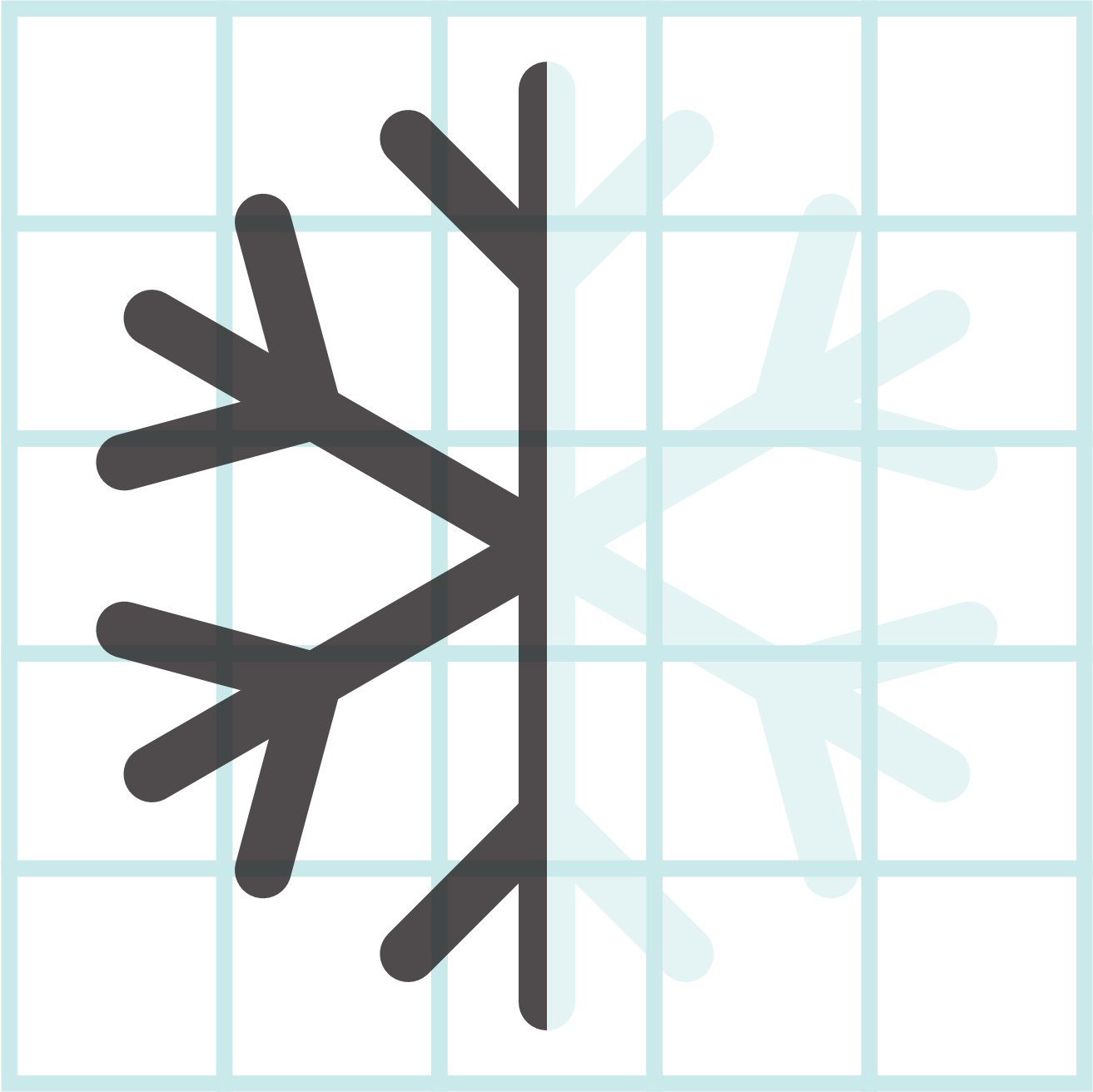

Dessinez les parties manquantes de sorte que les deux moitiés du flocon de neige soient les mêmes.

®/TM/© 2023 CCA and B, LLC d/b/a The Lumistella Company

Symétrie du flocon de neige

Niveau 1C

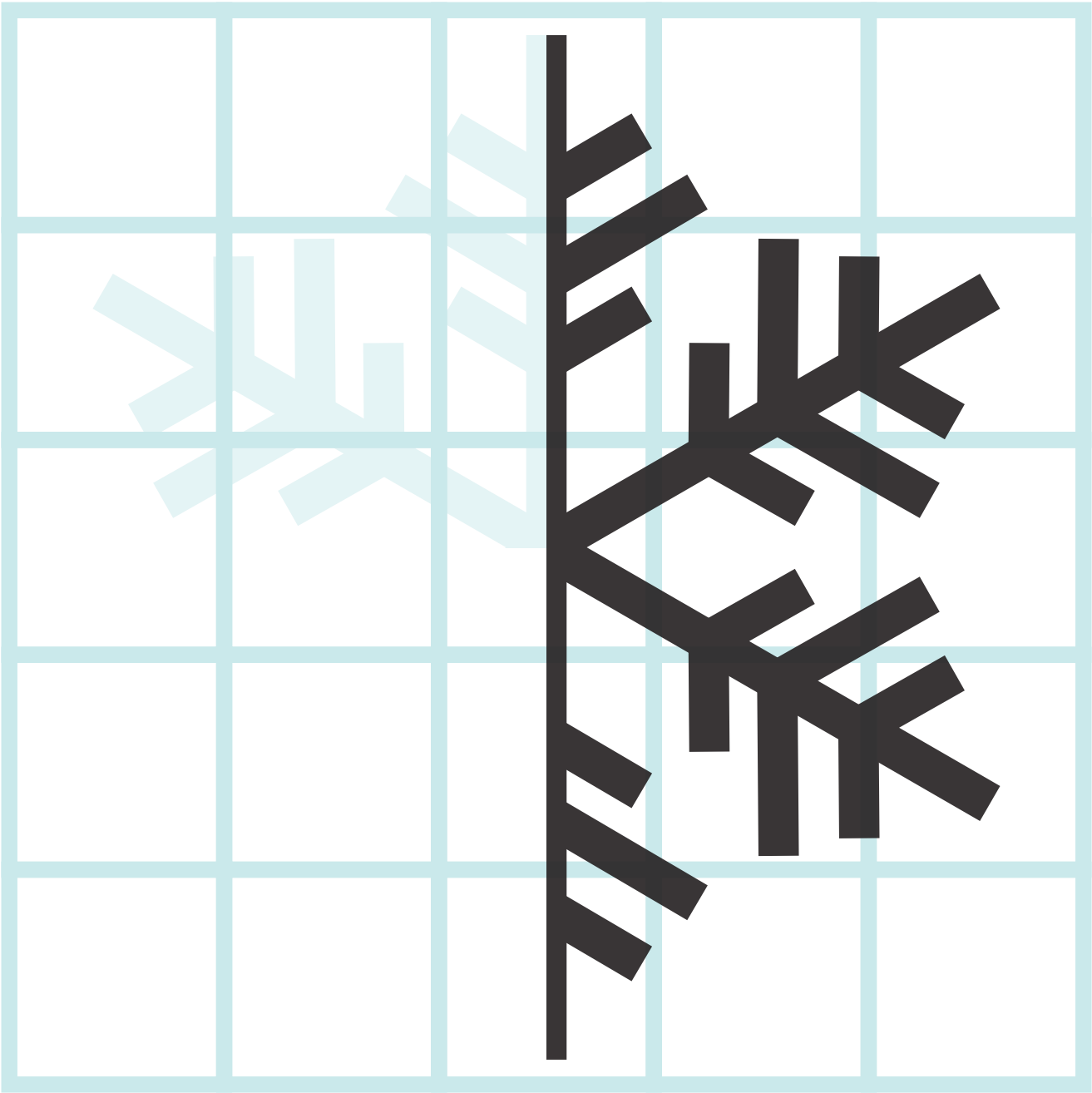

Dessinez les parties manquantes de sorte que les deux moitiés du flocon de neige soient les mêmes.

®/TM/© 2023 CCA and B, LLC d/b/a The Lumistella Company

Symétrie du flocon de neige

Niveau 1D

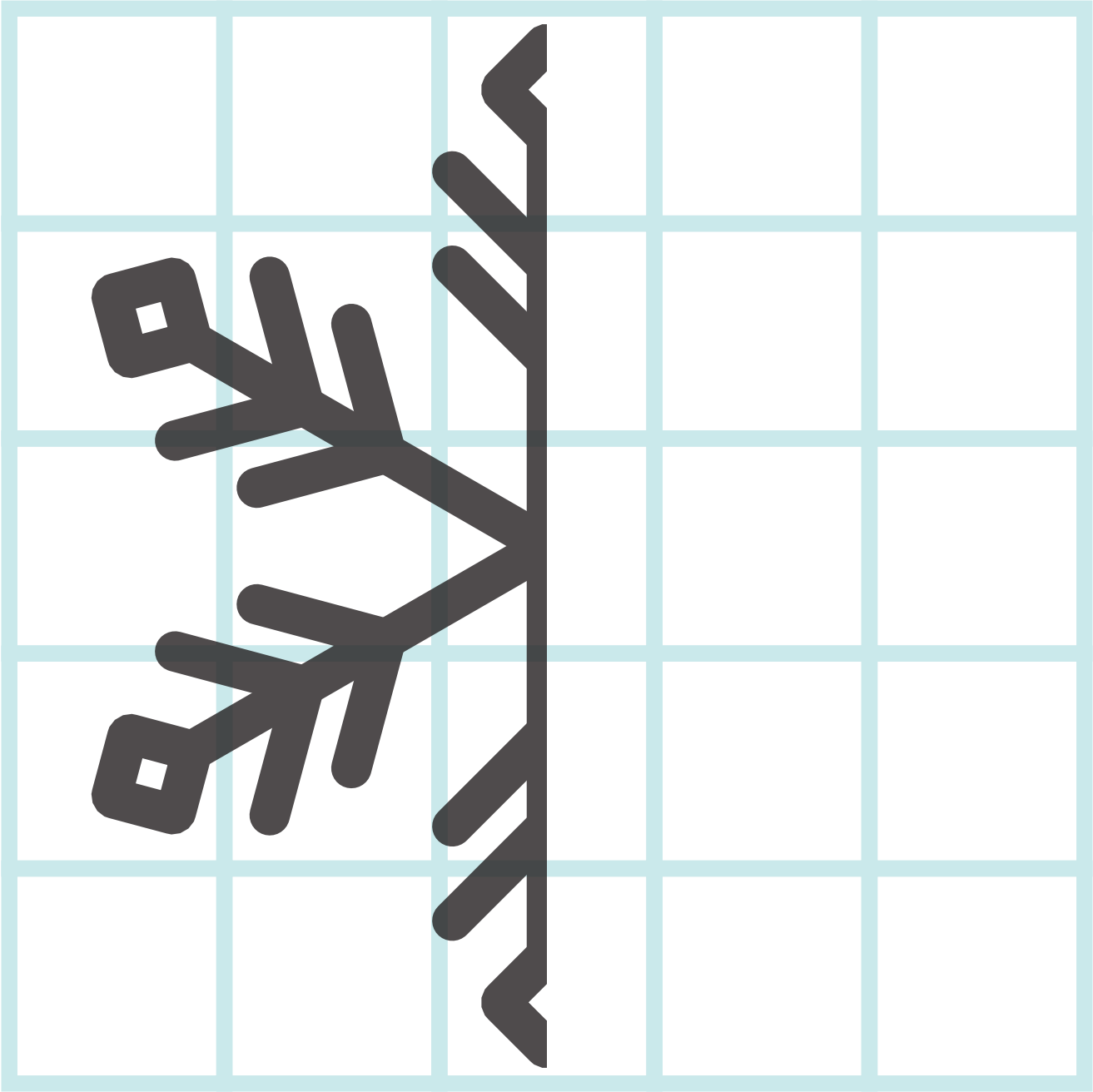

Dessinez les parties manquantes de sorte que les deux moitiés du flocon de neige soient les mêmes.

®/TM/© 2023 CCA and B, LLC d/b/a The Lumistella Company

Symétrie du flocon de neige

Niveau 2A

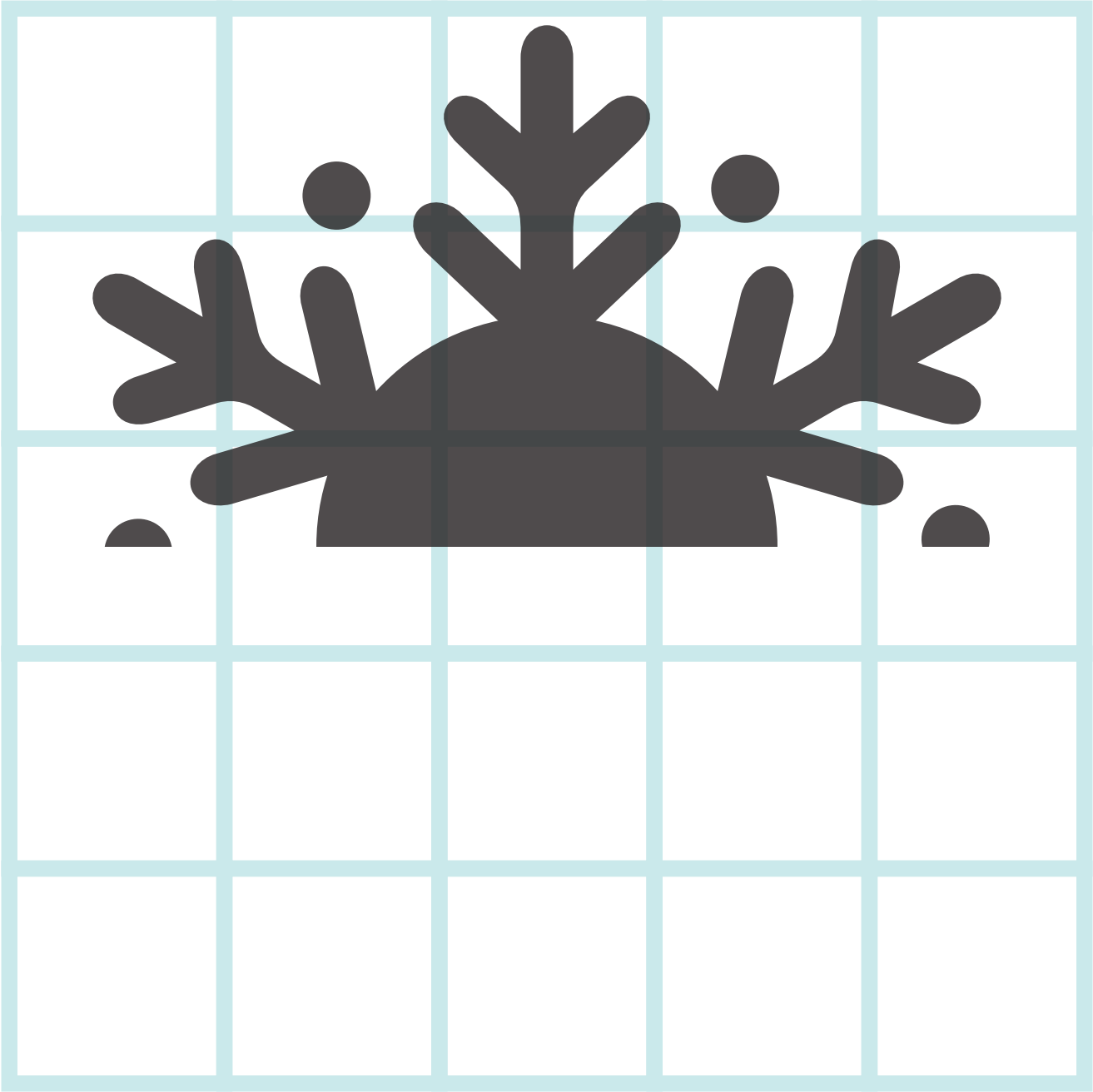

Dessinez les parties manquantes de sorte que les deux moitiés du flocon de neige soient les mêmes.

®/TM/© 2023 CCA and B, LLC d/b/a The Lumistella Company

Symétrie du flocon de neige

Niveau 2B

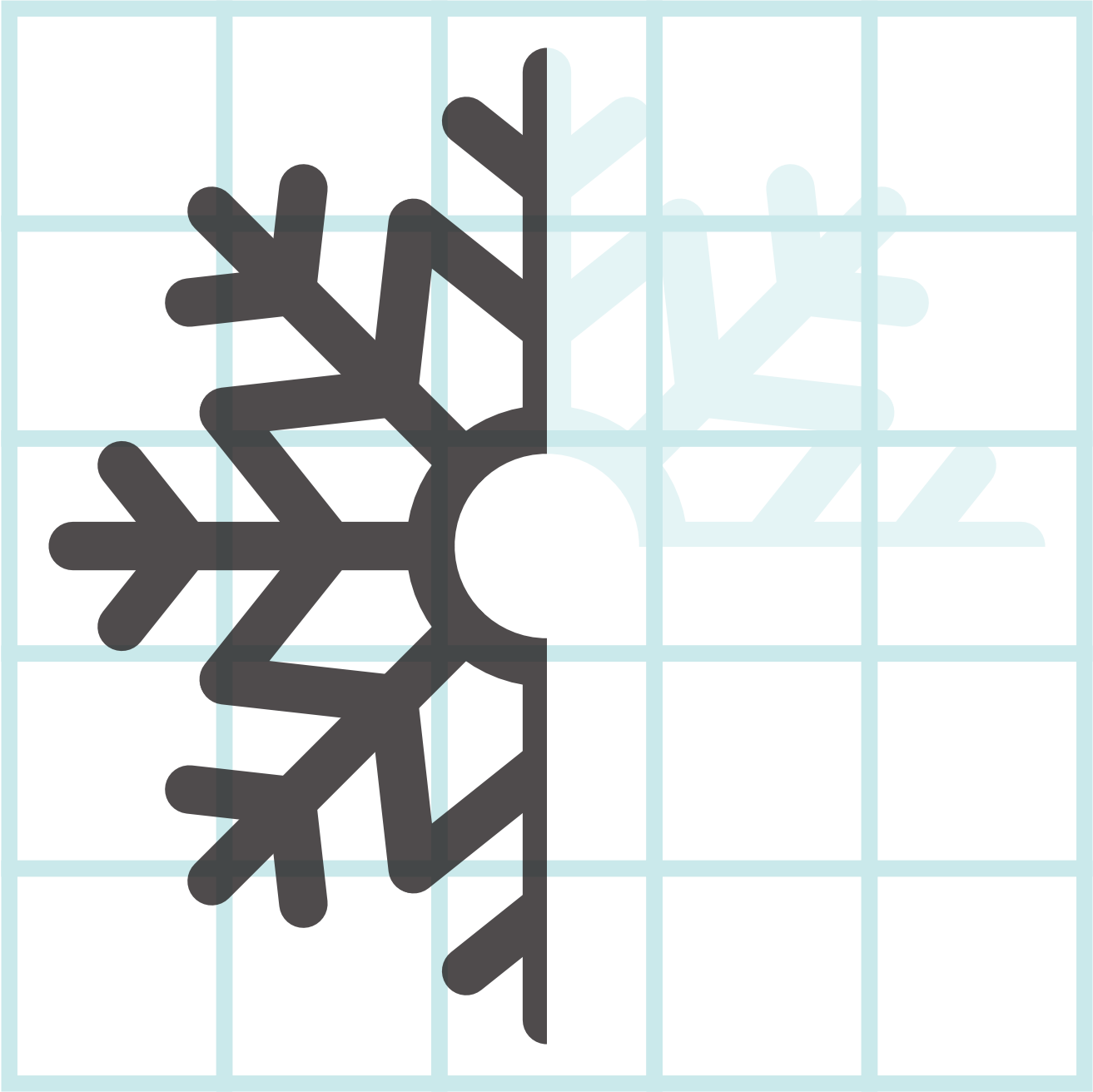

Dessinez les parties manquantes de sorte que les deux moitiés du flocon de neige soient les mêmes.

®/TM/© 2023 CCA and B, LLC d/b/a The Lumistella Company

Symétrie du flocon de neige

Niveau 2C

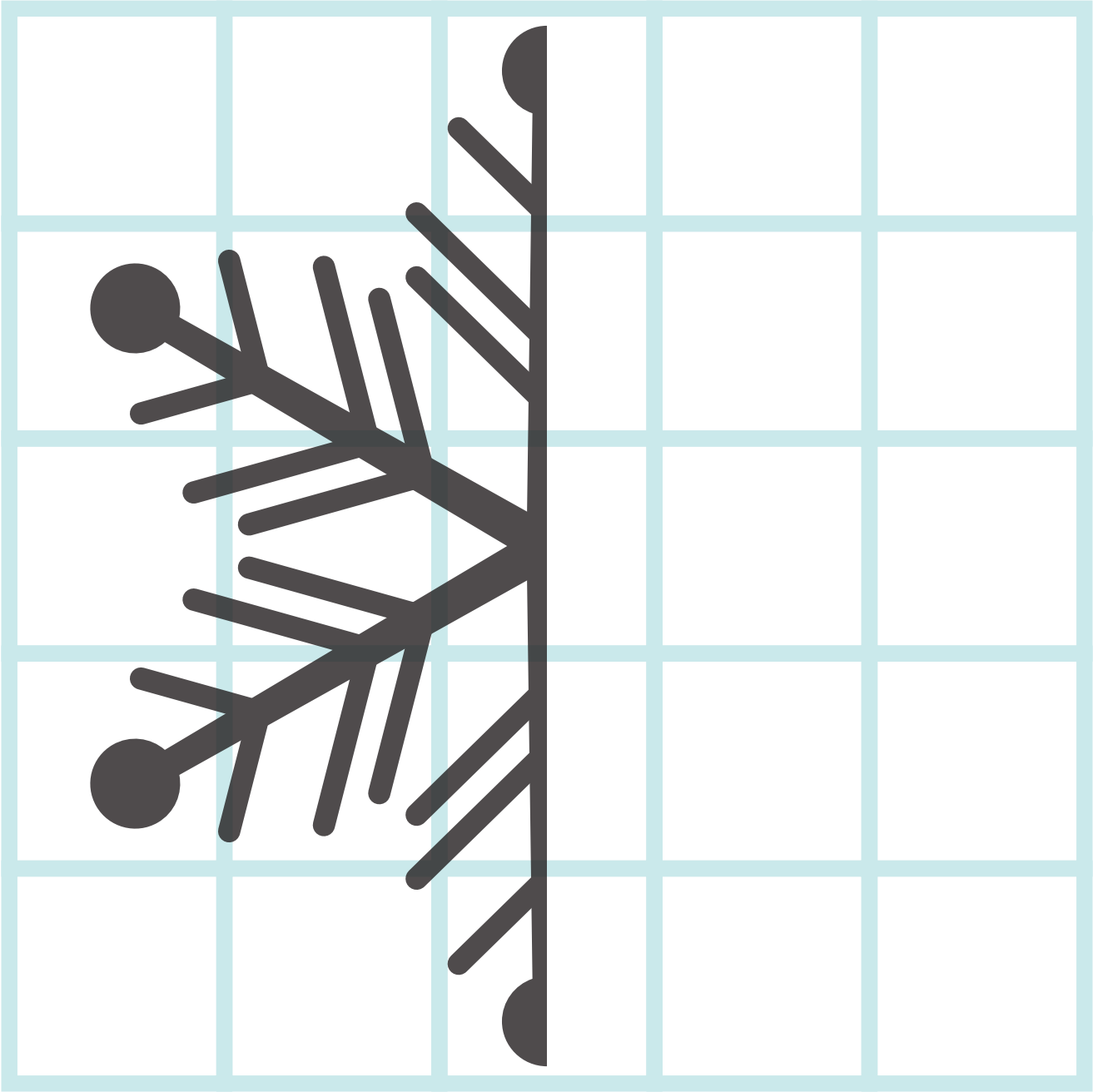

Dessinez les parties manquantes de sorte que les deux moitiés du flocon de neige soient les mêmes.

®/TM/© 2023 CCA and B, LLC d/b/a The Lumistella Company

Symétrie du flocon de neige

Niveau 2D

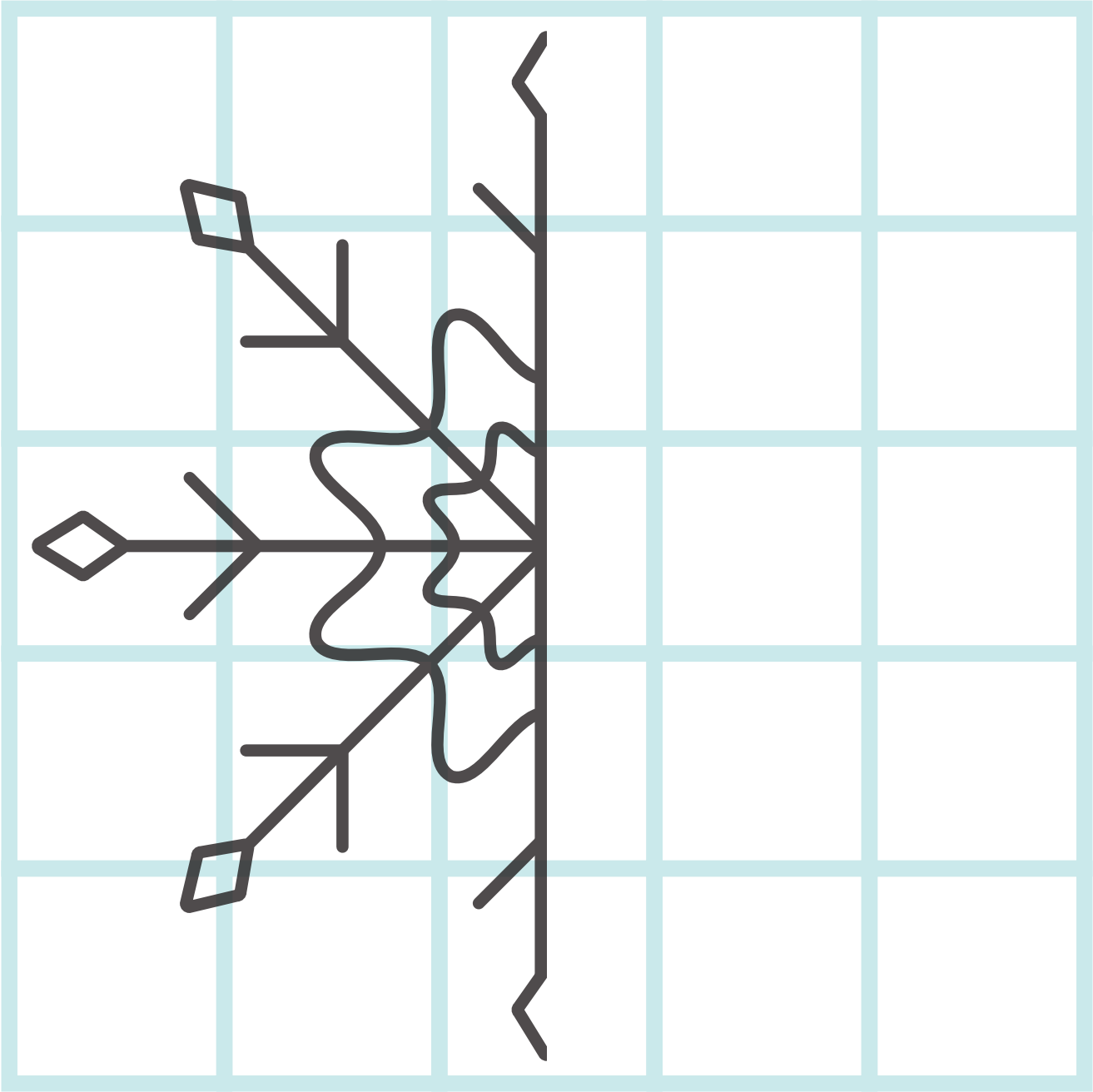

Dessinez les parties manquantes de sorte que les deux moitiés du flocon de neige soient les mêmes.

®/TM/© 2023 CCA and B, LLC d/b/a The Lumistella Company

Symétrie du flocon de neige

Niveau 3A

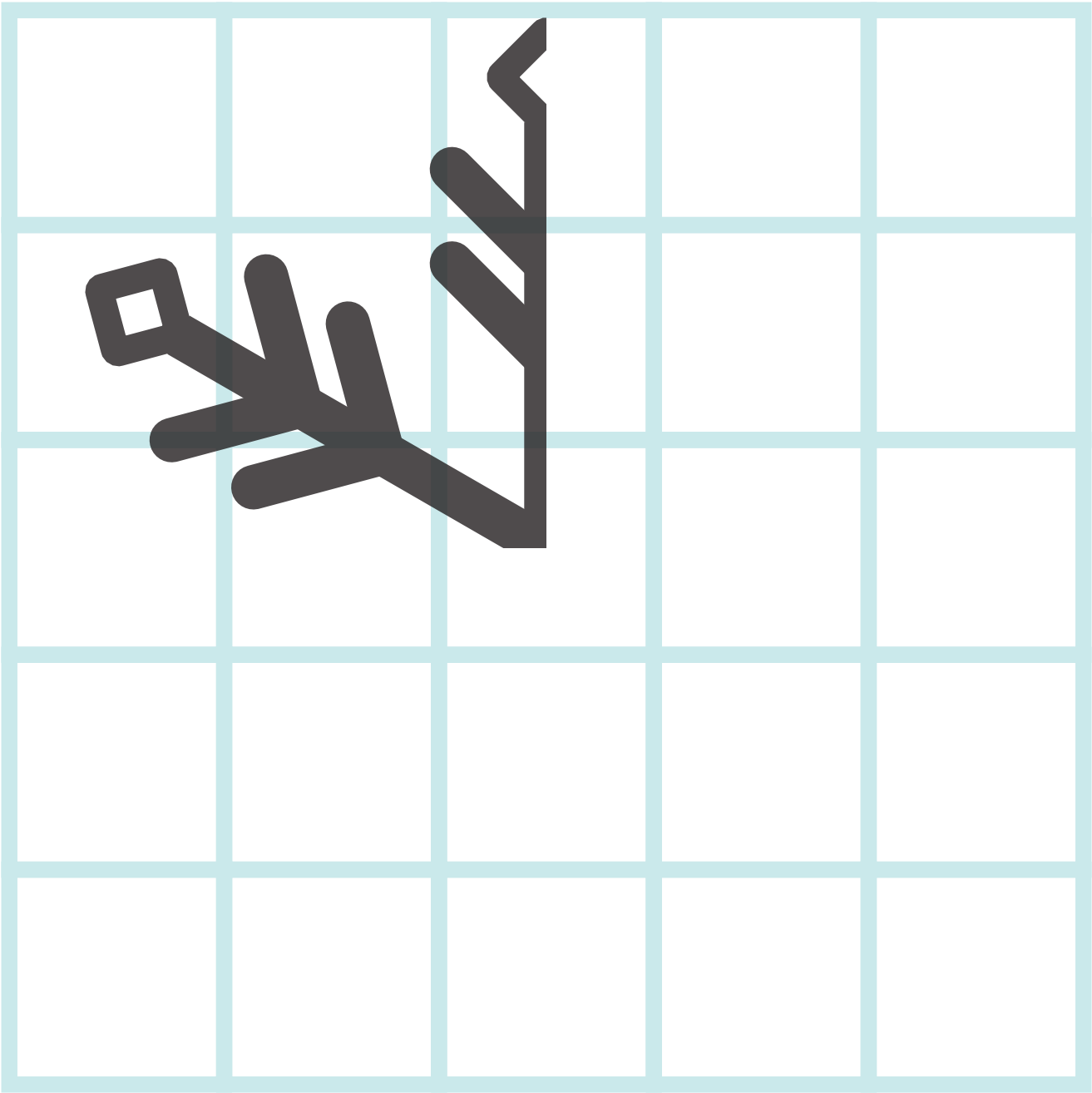

Dessinez les parties manquantes de sorte que les deux moitiés du flocon de neige soient les mêmes.

®/TM/© 2023 CCA and B, LLC d/b/a The Lumistella Company

Symétrie du flocon de neige

Niveau 3B

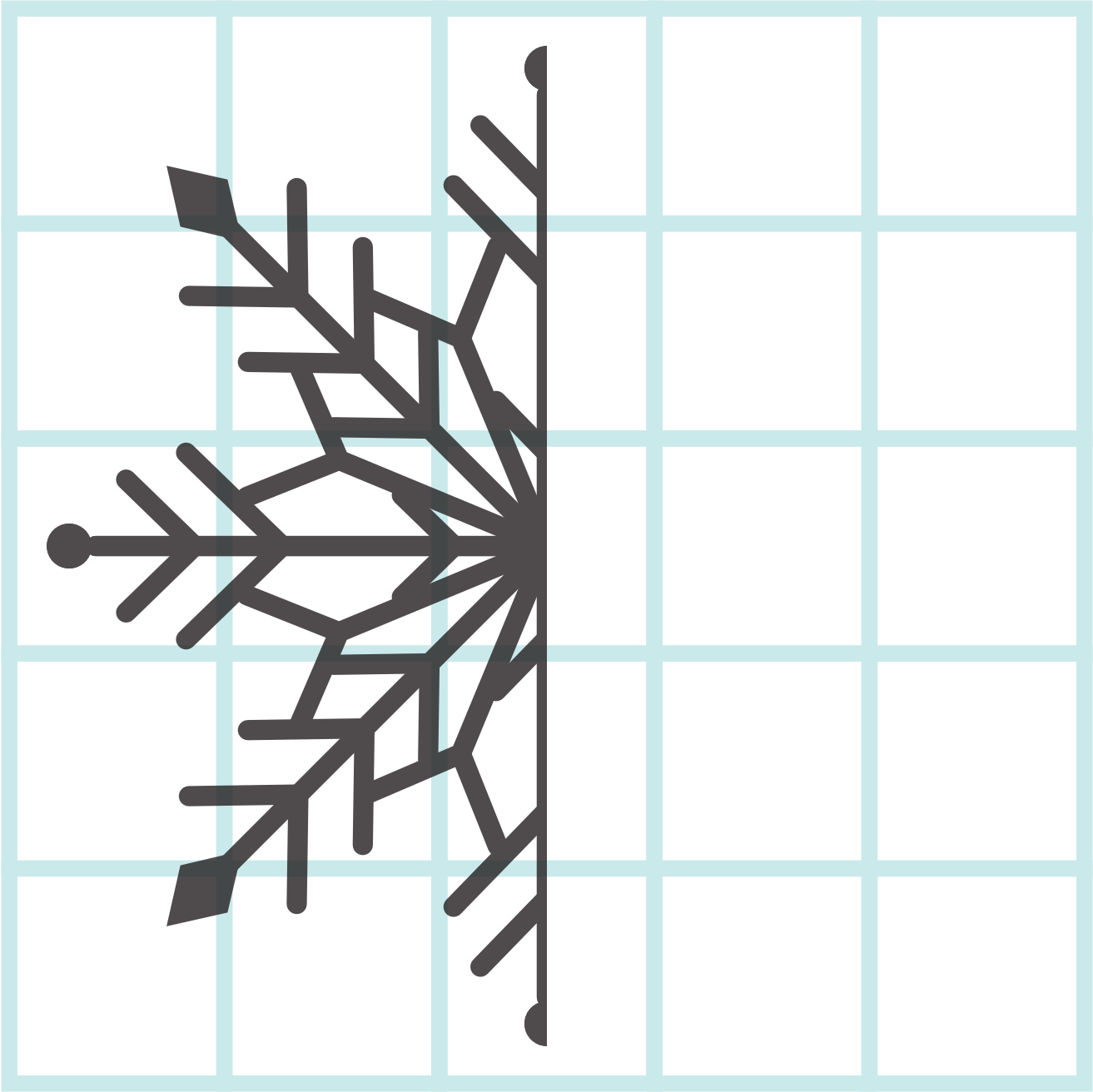

Dessinez les parties manquantes de sorte que les deux moitiés du flocon de neige soient les mêmes.

®/TM/© 2023 CCA and B, LLC d/b/a The Lumistella Company

Symétrie du flocon de neige

Niveau 3C

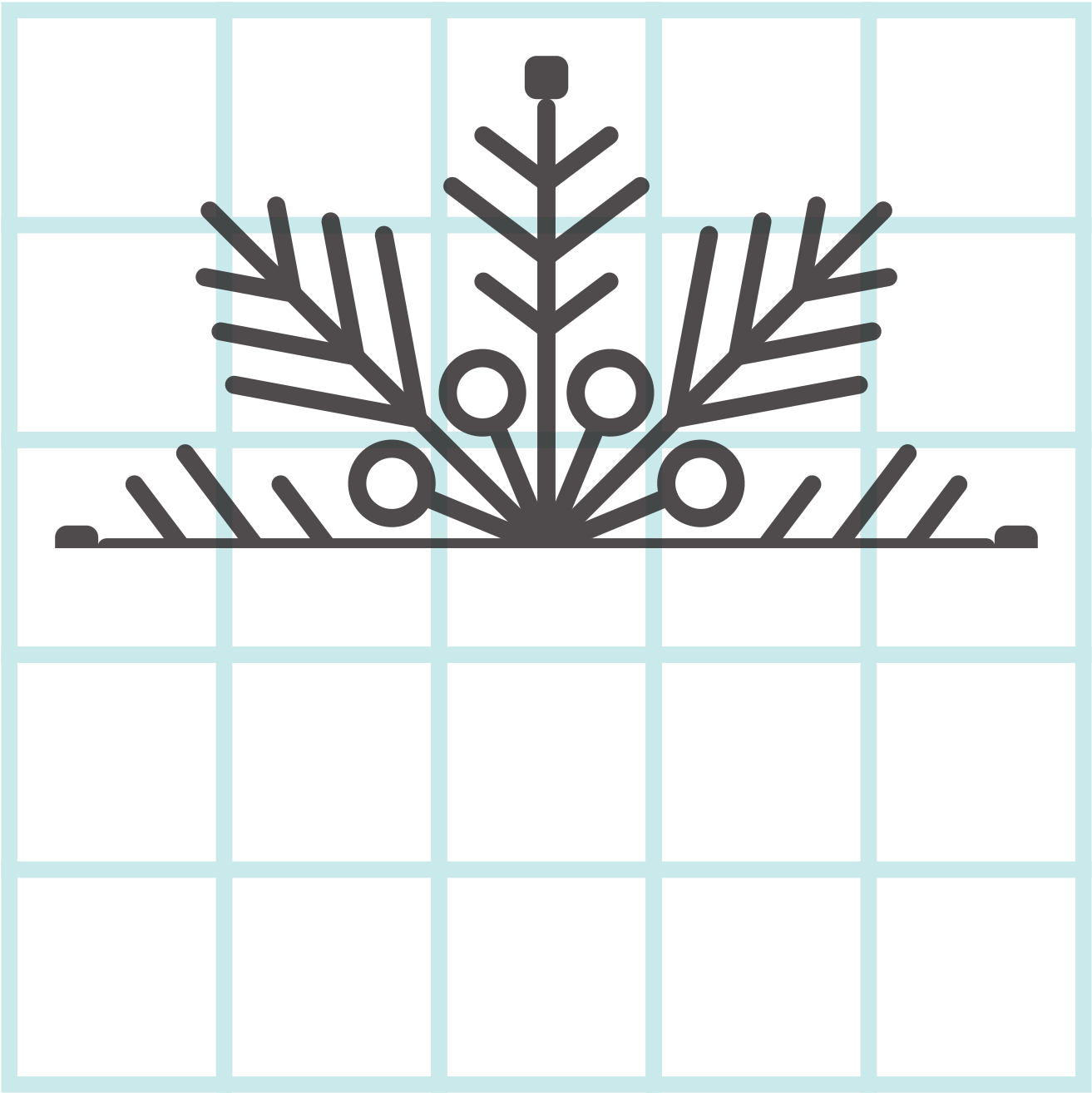

Dessinez les parties manquantes de sorte que les deux moitiés du flocon de neige soient les mêmes.

®/TM/© 2023 CCA and B, LLC d/b/a The Lumistella Company

Symétrie du flocon de neige

Niveau 3D

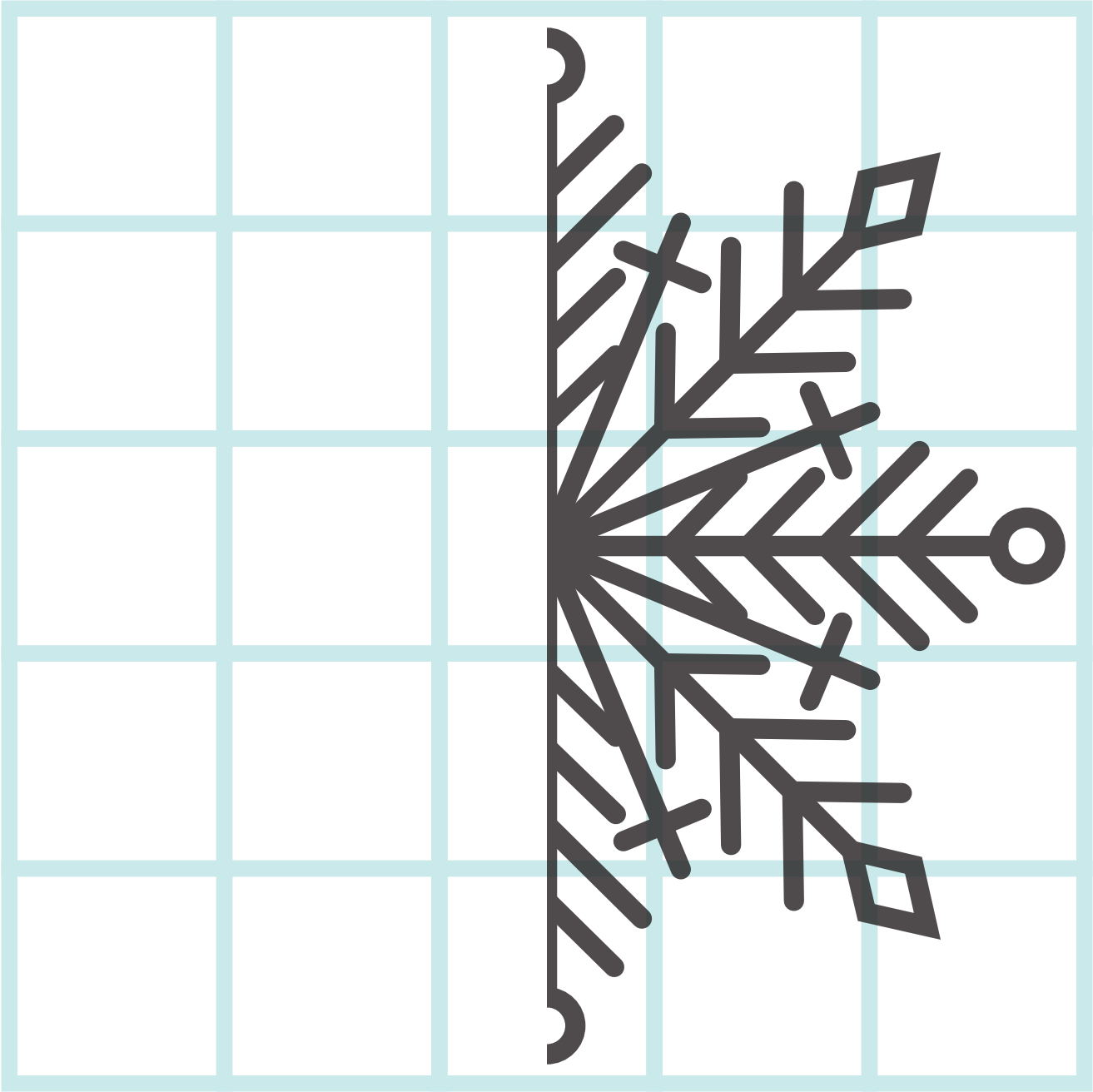

Dessinez les parties manquantes de sorte que les deux moitiés du flocon de neige soient les mêmes.

®/TM/© 2023 CCA and B, LLC d/b/a The Lumistella Company